1 On hi ha nombres?

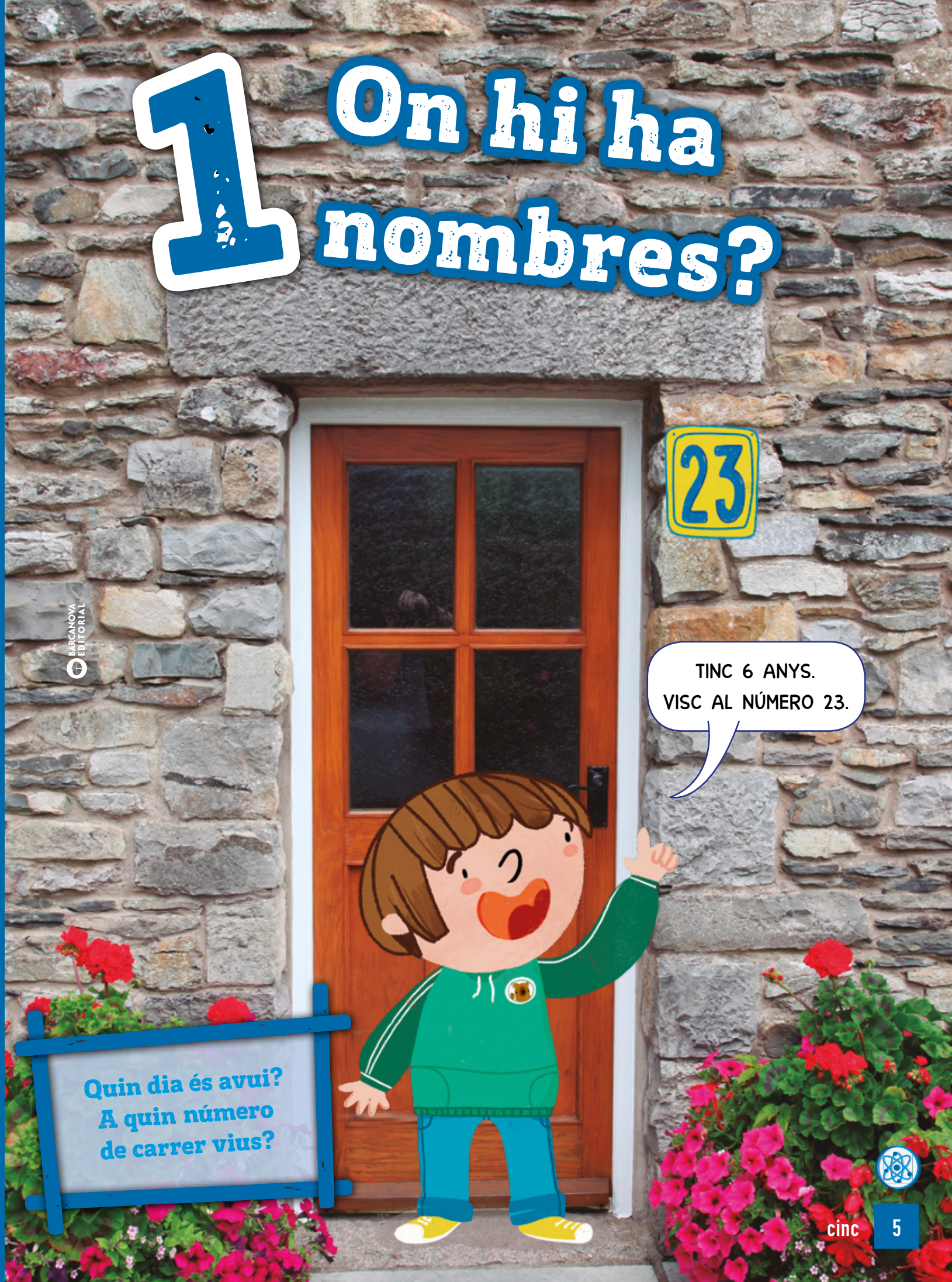

Quin dia és avui?
A quin número
de carrer vius?

BARCANOVA EDITORIAL

CONEIXEMENTS PREVIS

1.

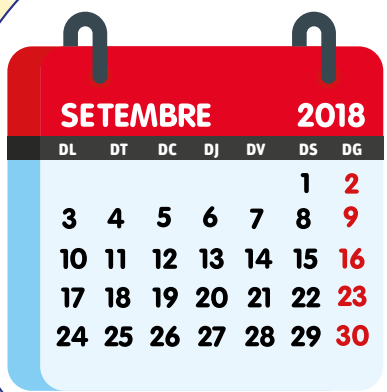

On veus nombres? Dibuixa-ho:

Resposta

BARCANOVA EDITORIAL

2.

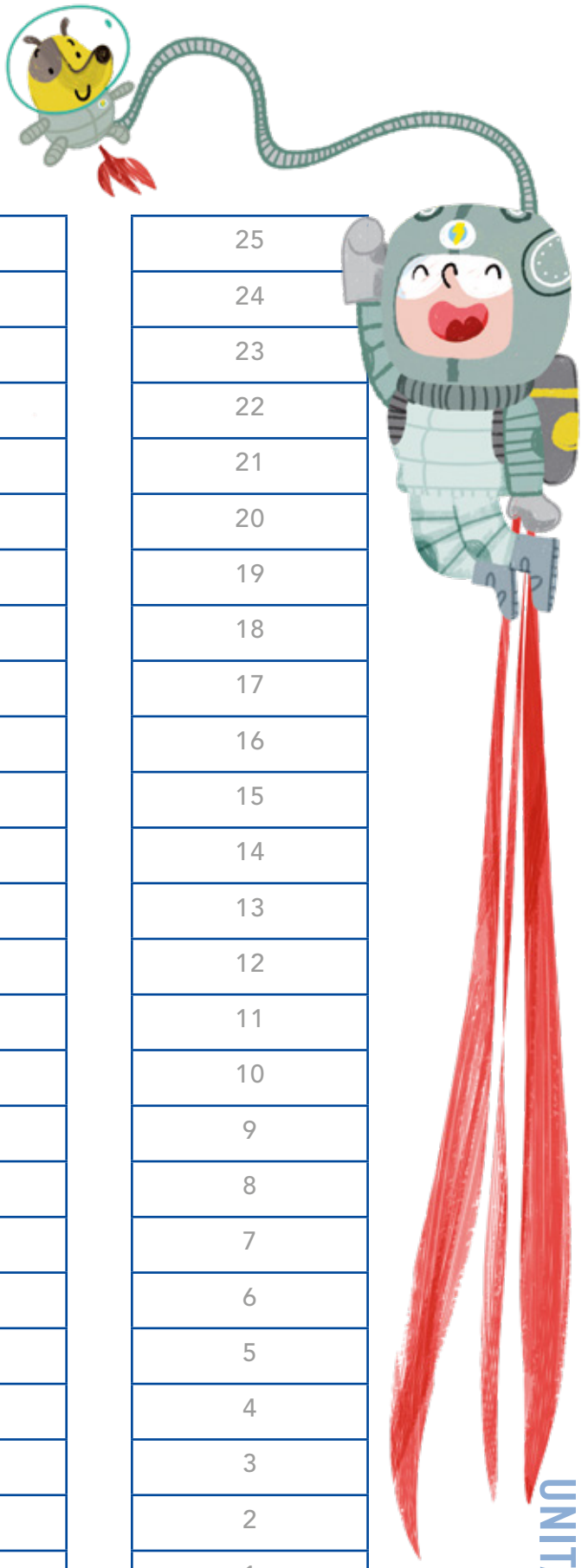

Quants anys teniu?

5 ANYS	6 ANYS	7 ANYS
25	25	25
24	24	24
23	23	23
22	22	22
21	21	21
20	20	20
19	19	19
18	18	18
17	17	17
16	16	16
15	15	15
14	14	14
13	13	13
12	12	12
11	11	11
10	10	10
9	9	9
8	8	8
7	7	7
6	6	6
5	5	5
4	4	4
3	3	3
2	2	2
1	1	1

BARCANOVA EDITORIAL

3.

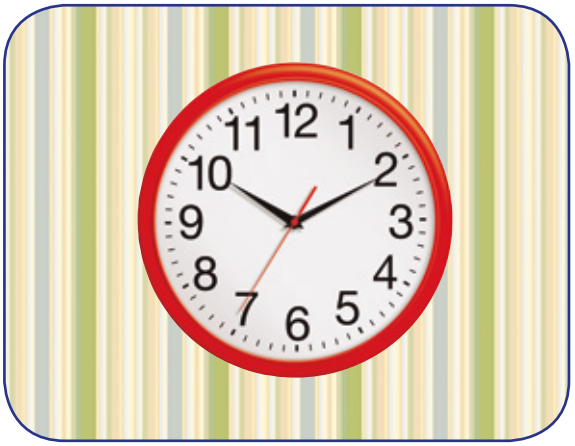

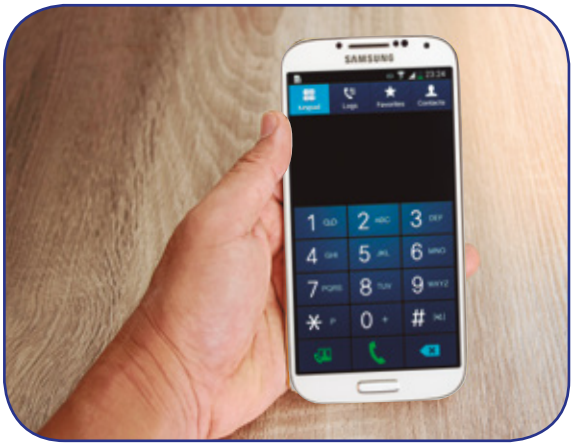

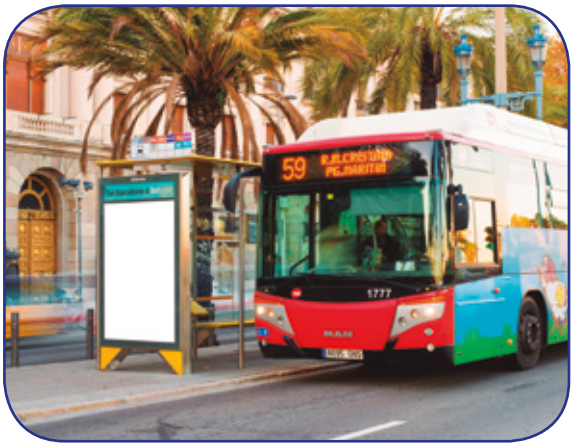

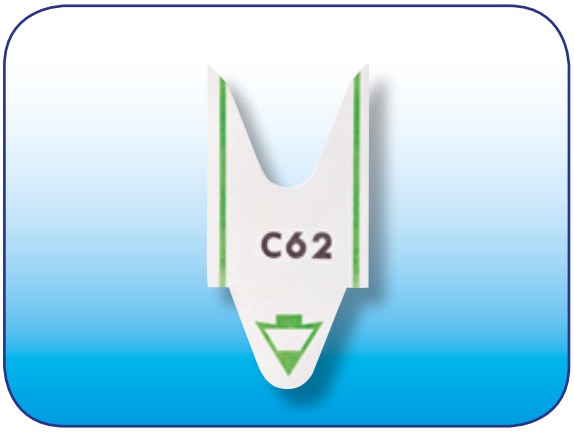

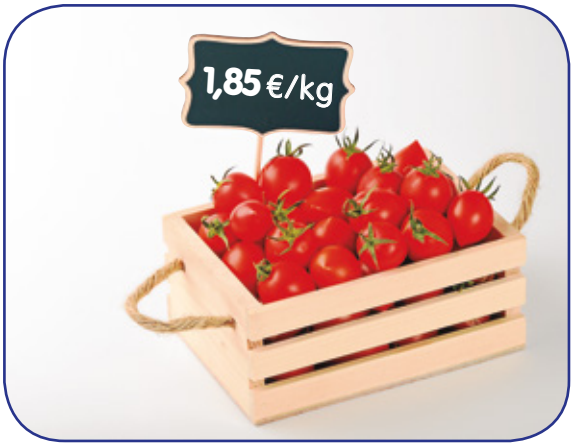

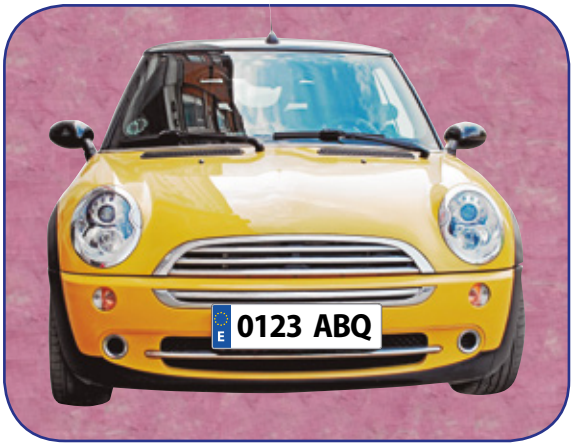

Què signifiquen aquests nombres?

Resposta

BARCANOVA EDITORIAL

4.

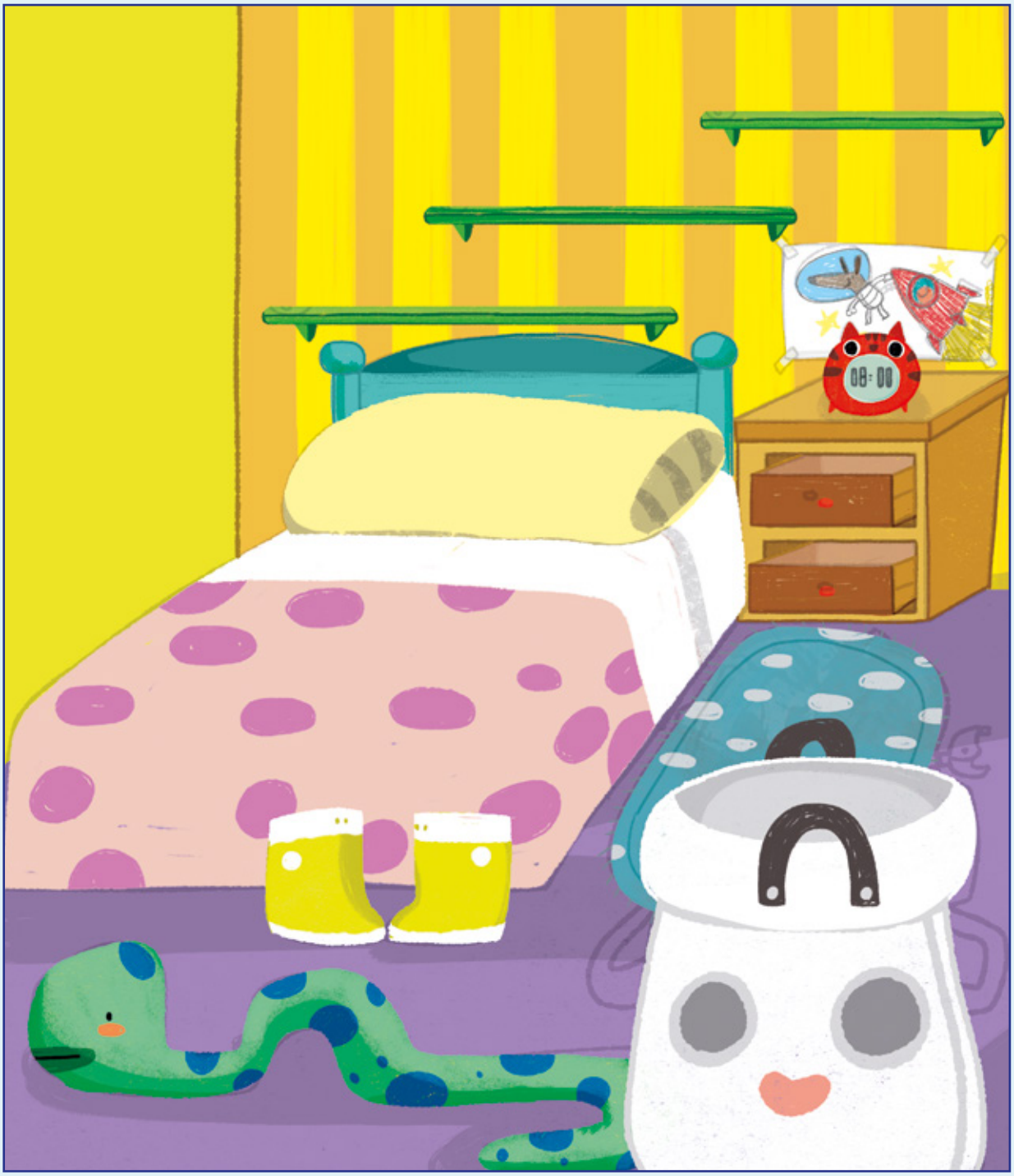

Observa la imatge i segueix les indicacions de la mestra o el mestre.

Resposta

BARCANOVA EDITORIAL

Trobareu les indicacions a la guia d'aula.

5. Quins costen més de comptar?

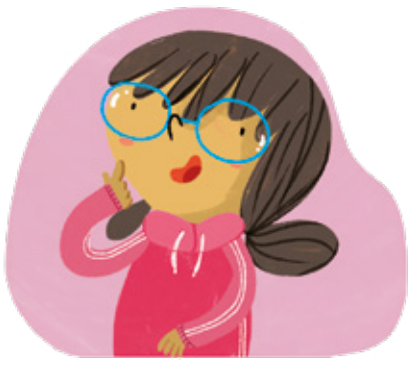

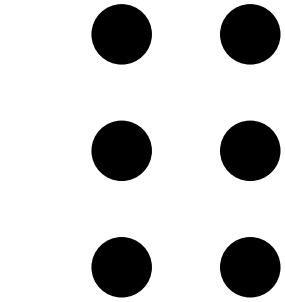

6

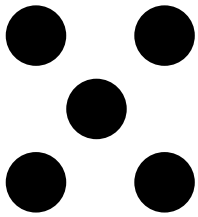

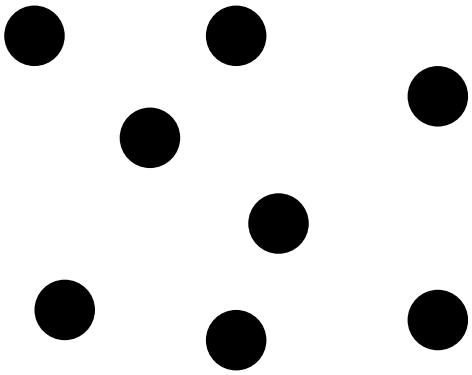

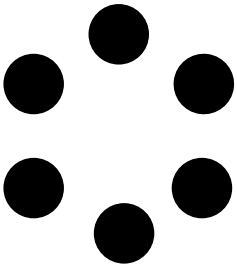

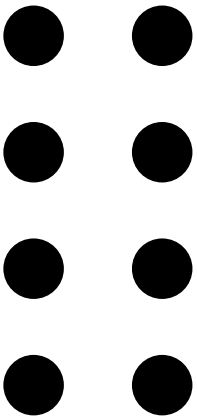

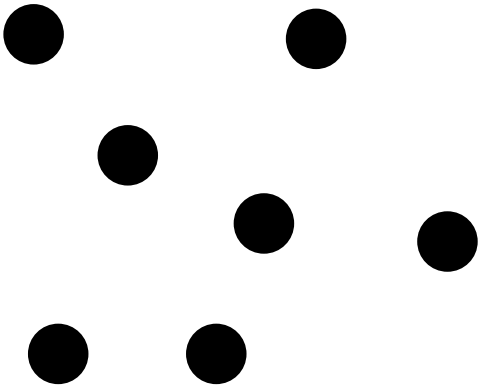

BARCANOVA EDITORIAL

ESTRATÈGIES DE CÀLCUL

No cal comptar d'un en un

6.

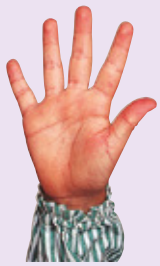

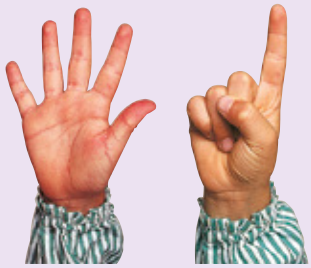

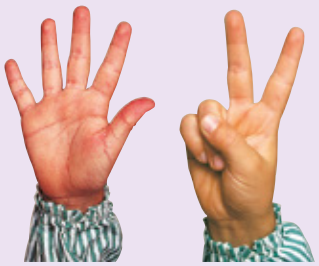

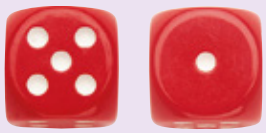

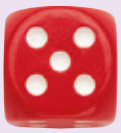

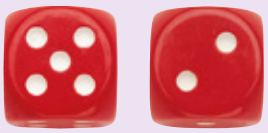

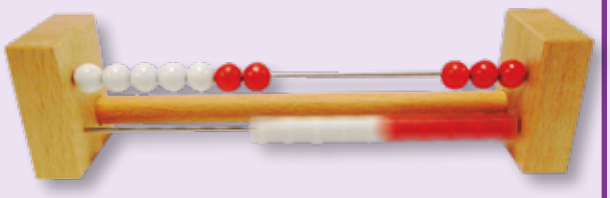

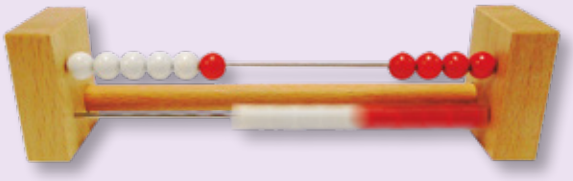

Escriu 5, 6 o 7:

BARCANOVA EDITORIAL

7.

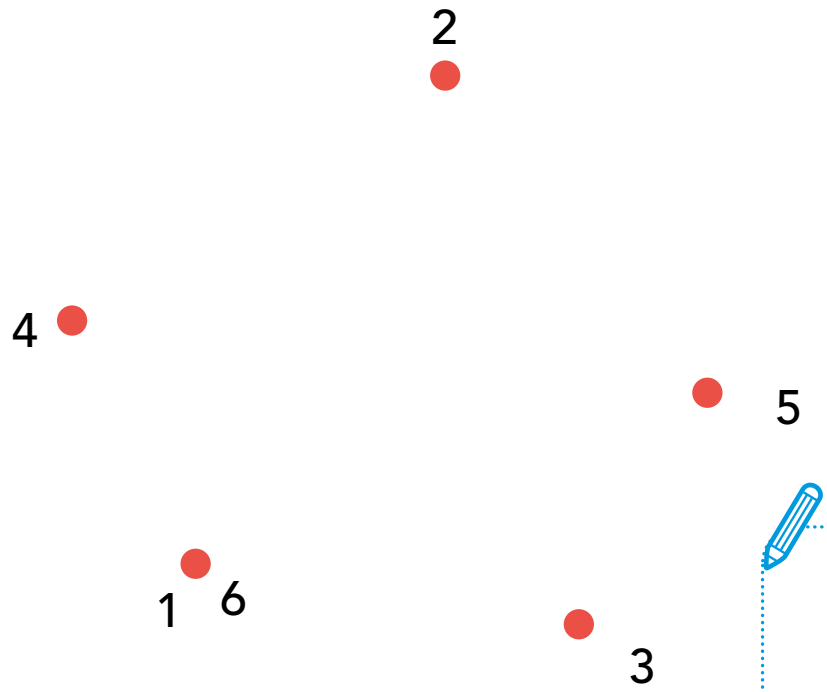

Si uneixes els punts per ordre, quina forma sortirà?

Resposta

8. Observa aquestes figures. S'assemblen?

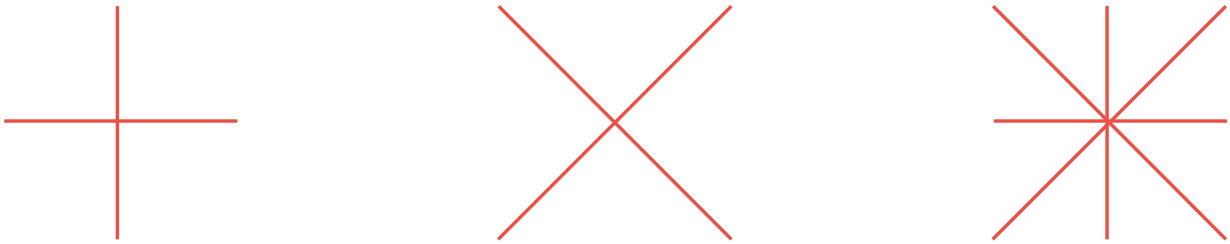

Resposta

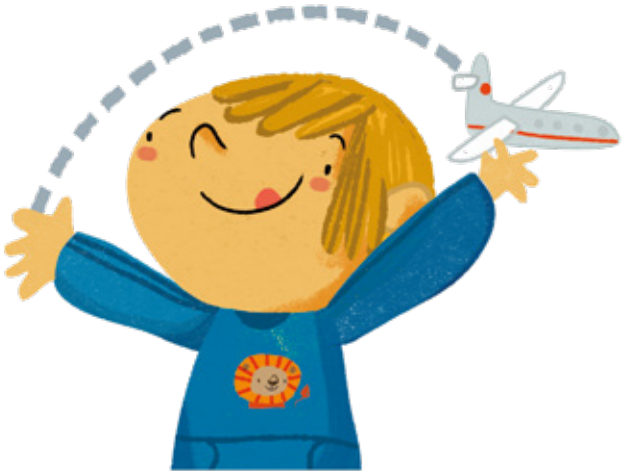

BARCANOVA EDITORIAL

9. A la vostra classe, què hi ha més: nenes o nens? Representa-ho.

BARCANOVA EDITORIAL

Resposta

Trobareu les indicacions a la guia d'aula.

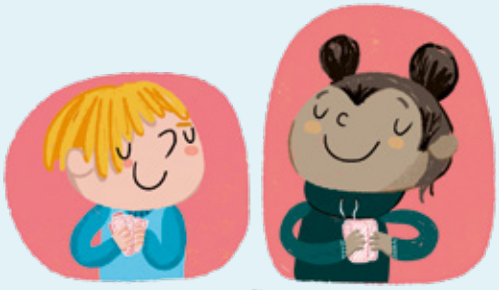

10. En Nil té 6 cromos.
L'Aixa té 4 cromos. Tots dos
en volen tenir el mateix nombre. Ajuda'ls.

- Com ho has fet? _____.

11. Proposa un problema semblant.

En _____ té _____ cromos.

La _____ té _____ cromos.

Tots dos en volen tenir el mateix nombre. Ajuda'ls.

- Com ho has fet? _____.

BARCANOVA EDITORIAL

12.

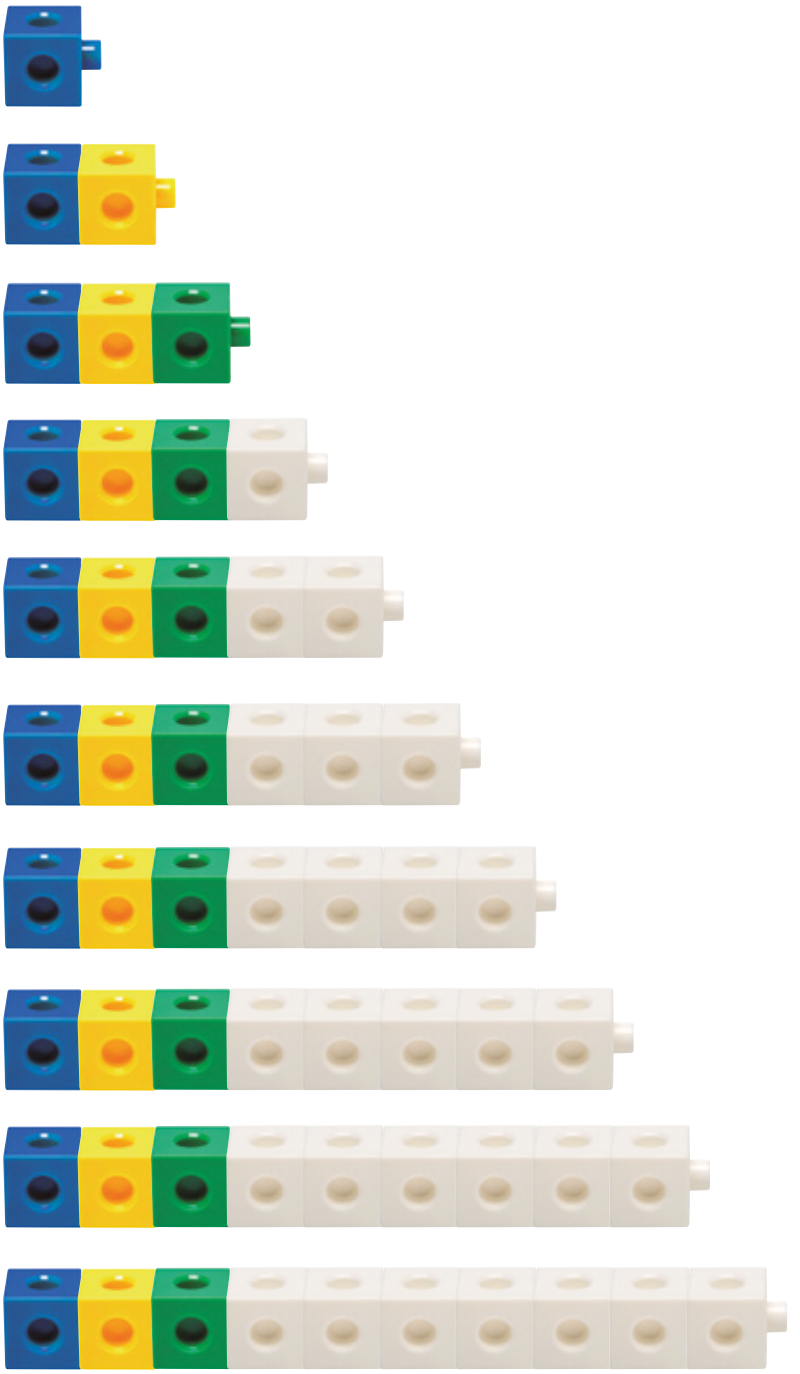

Com creixen els nombres?

	1

Resposta

BARCANOVA EDITORIAL

13.

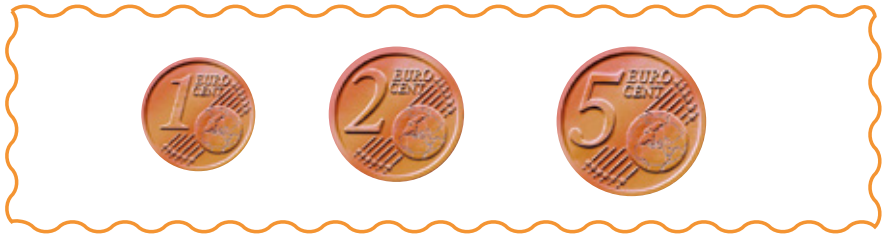

Dibuixa les monedes per aconseguir el nombre de cèntims indicat en cada cas:

3 cèntims

7 cèntims

4 cèntims

8 cèntims

6 cèntims

9 cèntims

10 cèntims

BARCANOVA EDITORIAL

14.

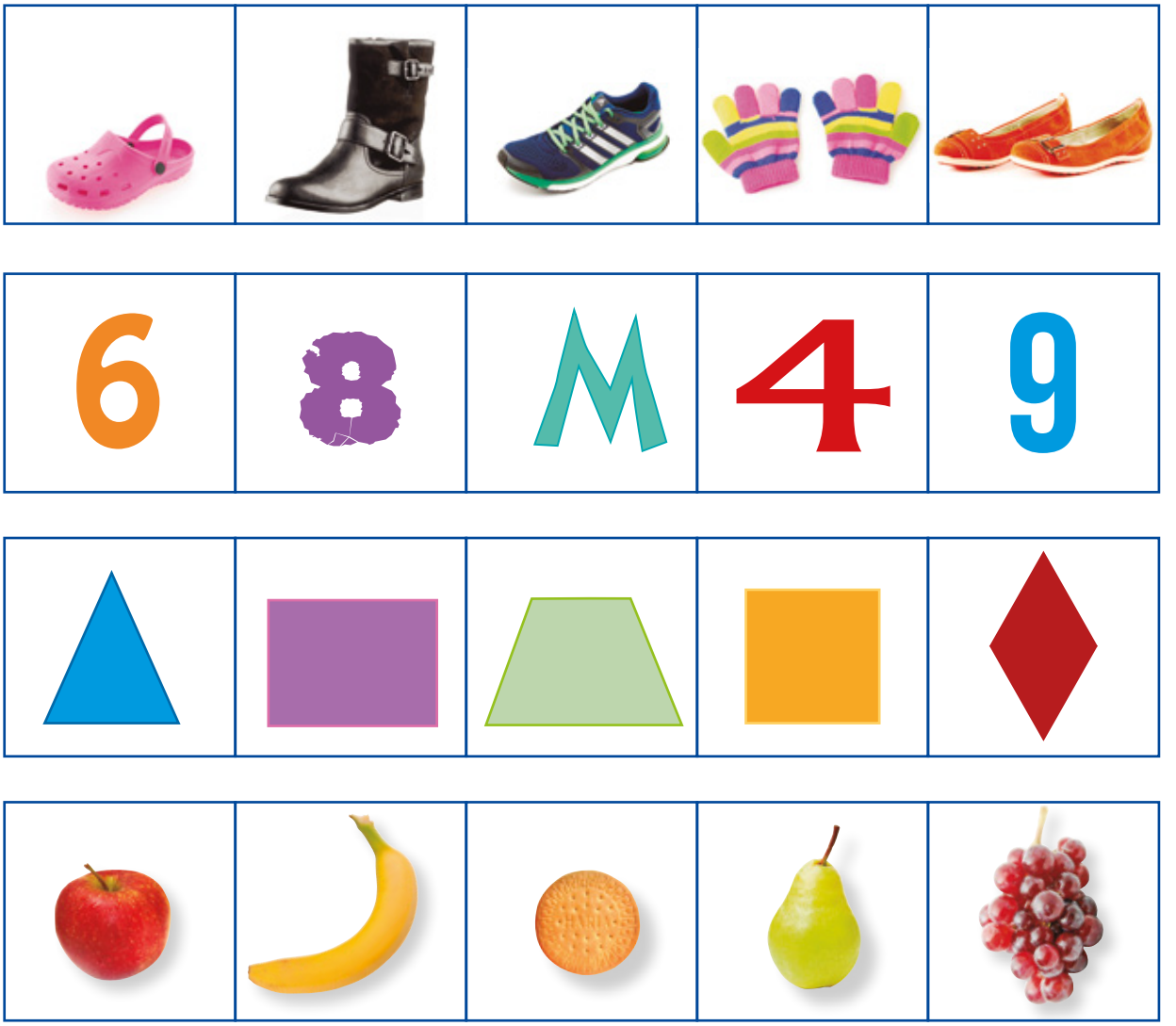

Qui és l'intrús en cada grup? Encercla'l.

ALERTA!

15. Pensa un nou grup i dibuixa els elements.

BARCANOVA EDITORIAL

16.

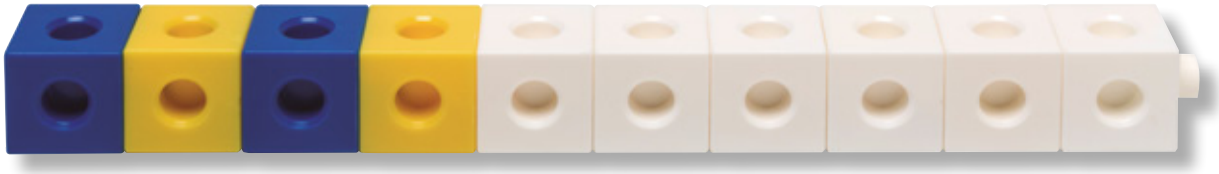

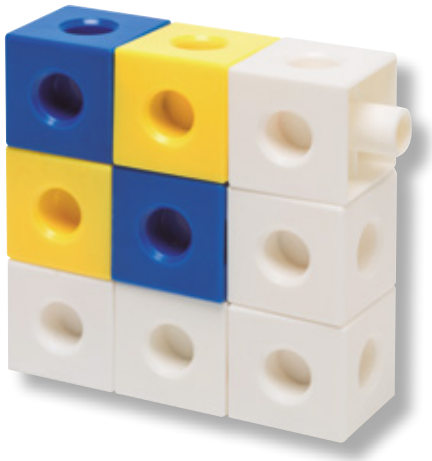

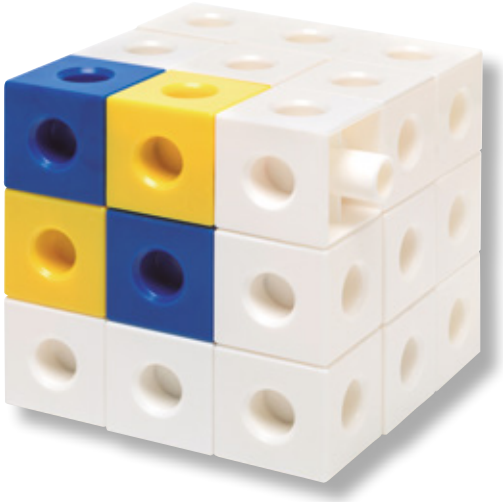

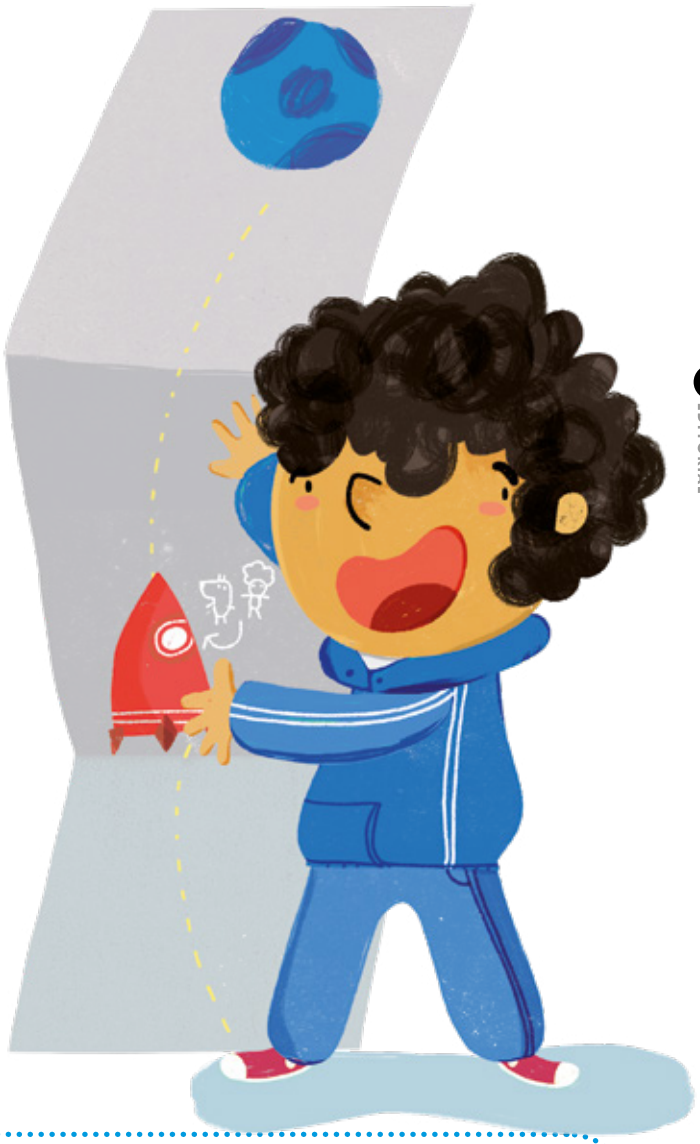

S'assemblen aquestes tres figures?
Acaba-les de pintar seguint el patró.

Resposta

BARCANOVA EDITORIAL

17.

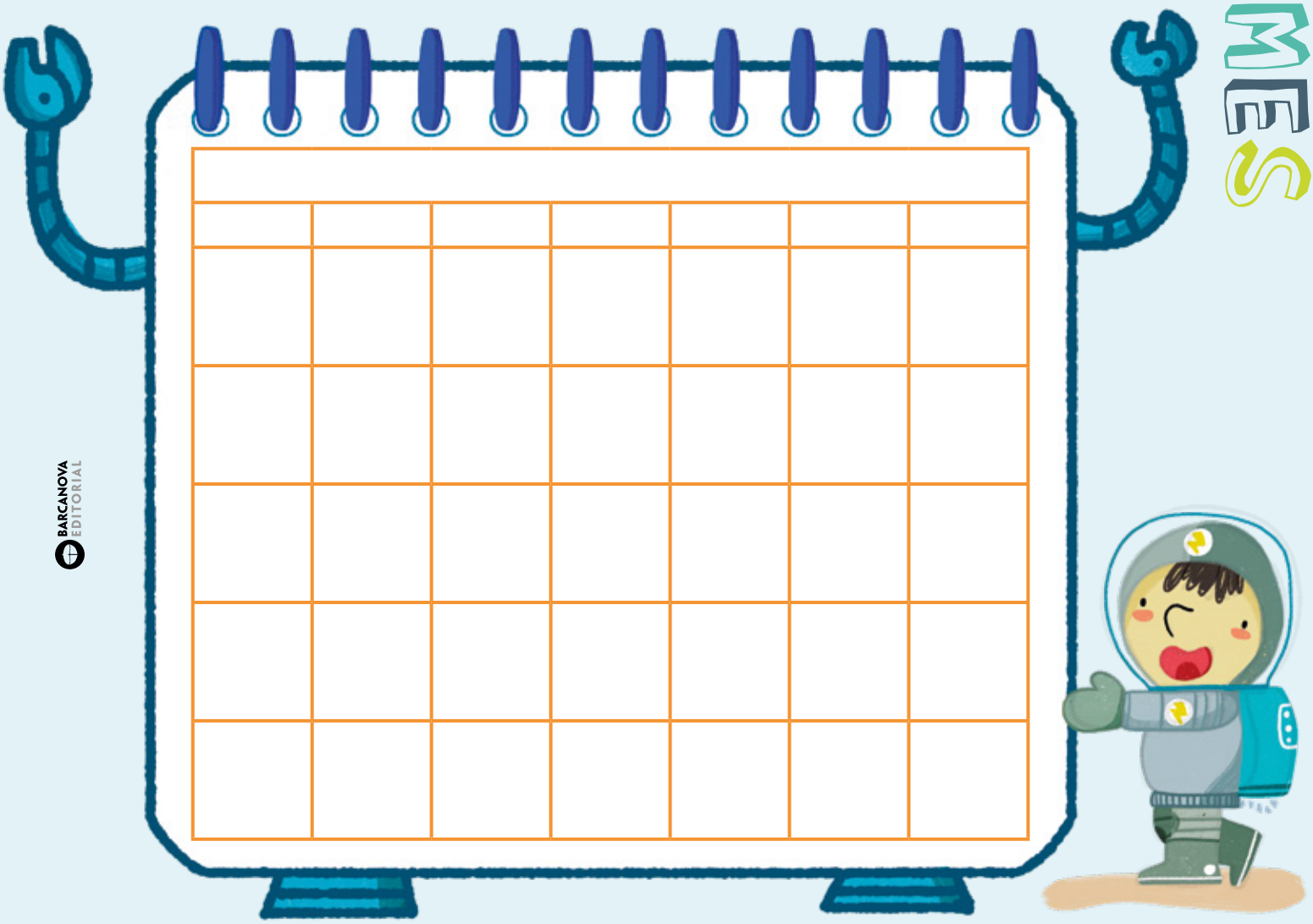

Comencen les activitats extraescolars.
Si fas una mateixa activitat dos dies cada setmana, quants dies la faràs durant un mes? Representa-ho en el calendari.

BARCANOVA EDITORIAL

Resposta

18.

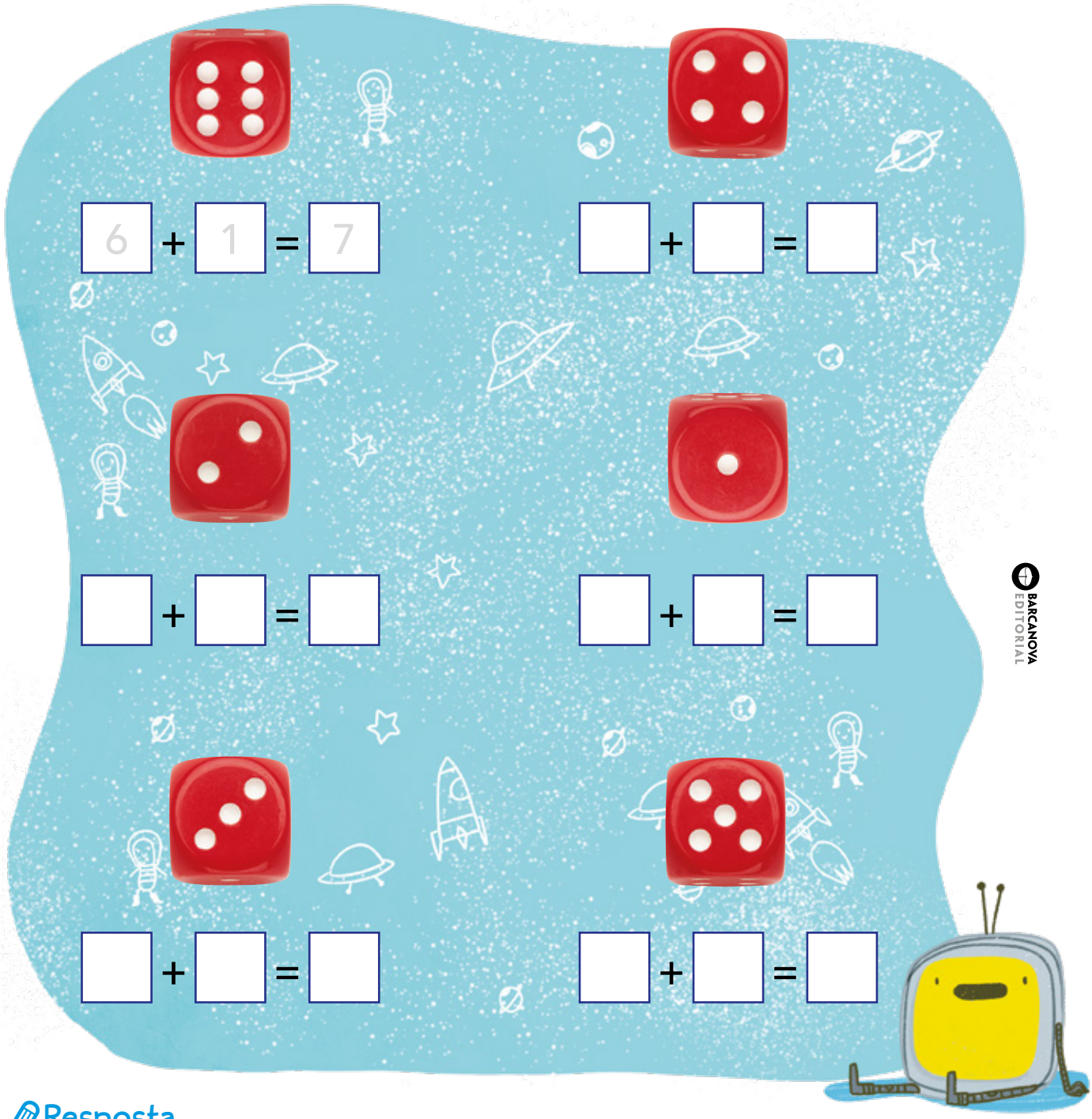

Què passa si sumem les cares oposades d'un dau?

BARCANOVA EDITORIAL

Resposta

19. Dibuixa en cada requadre la quantitat d'objectes que vulguis i escriu-ne el nombre:

BARCANOVA EDITORIAL

20.

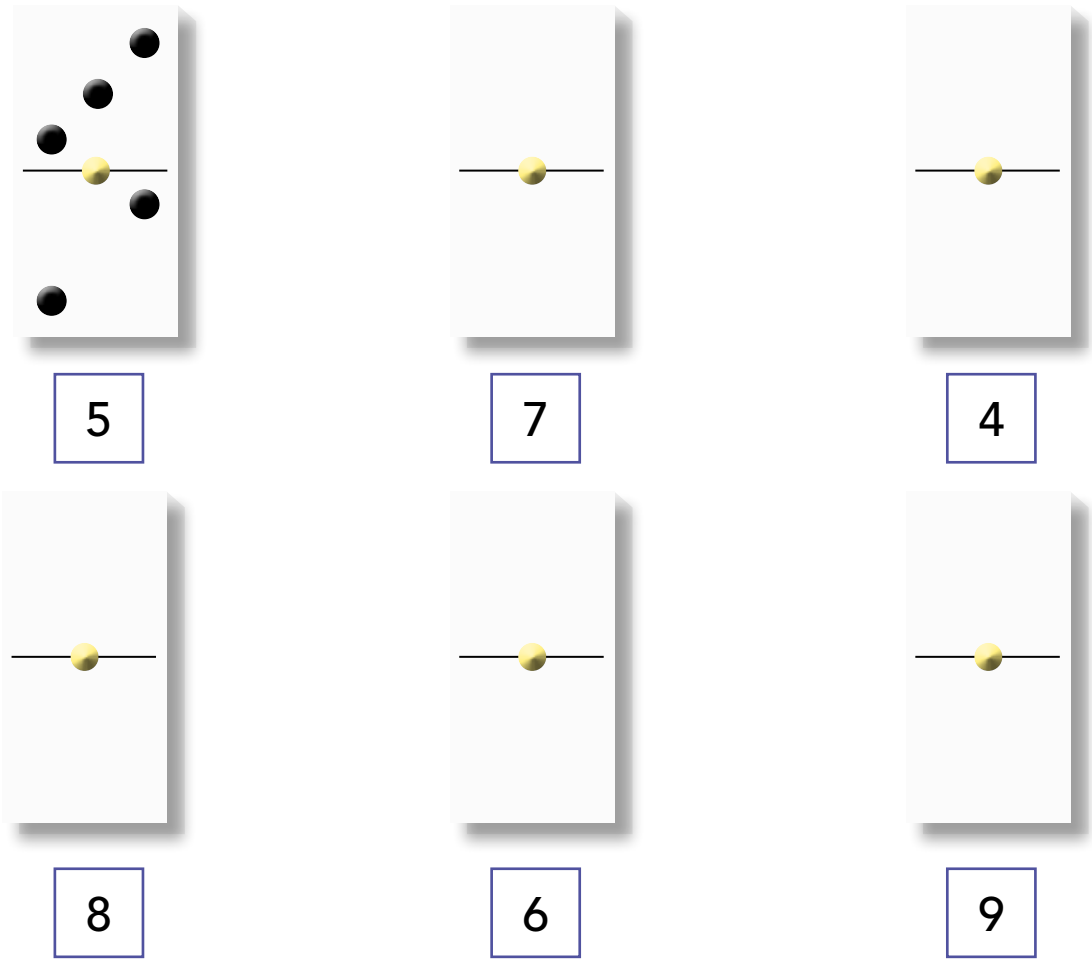

Saps quines fitxes del dòmino poden sumar aquestes quantitats?
Dibuixa´n una.

21. Escriu els nombres començant per l'1:

_____, _____, _____, _____, _____,

_____, _____, _____, _____, _____,

_____, _____, _____, _____, _____,

_____, _____, _____, _____, _____.

BARCANOVA EDITORIAL

EL REPTE

Si voleu jugar una partida de parxís tots alhora, quants taulers haureu de tenir?

Explica com ho heu fet.

BARCANOVA EDITORIAL

1. Quins són els teus nombres?
Dibuixa't i escriu els teus nombres al voltant.

2. Adonar-te que hi ha nombres a tot arreu i que alguns expliquen coses teves, t'ha agradat?

SÍ		NO	

BARCANOVA EDITORIAL